Nom : ..... Prénom : ..... Date : .....

Evaluation Géométrie, Mesures et OGD CM1 : *Période 4*

/20

Compétences	Score
Identifier une figure parmi d'autres	/5
Reconnaître les axes de symétrie d'une figure	/5
Calculer le périmètre d'un carré, d'un rectangle	/5
Interpréter un graphique, un diagramme	/5

1

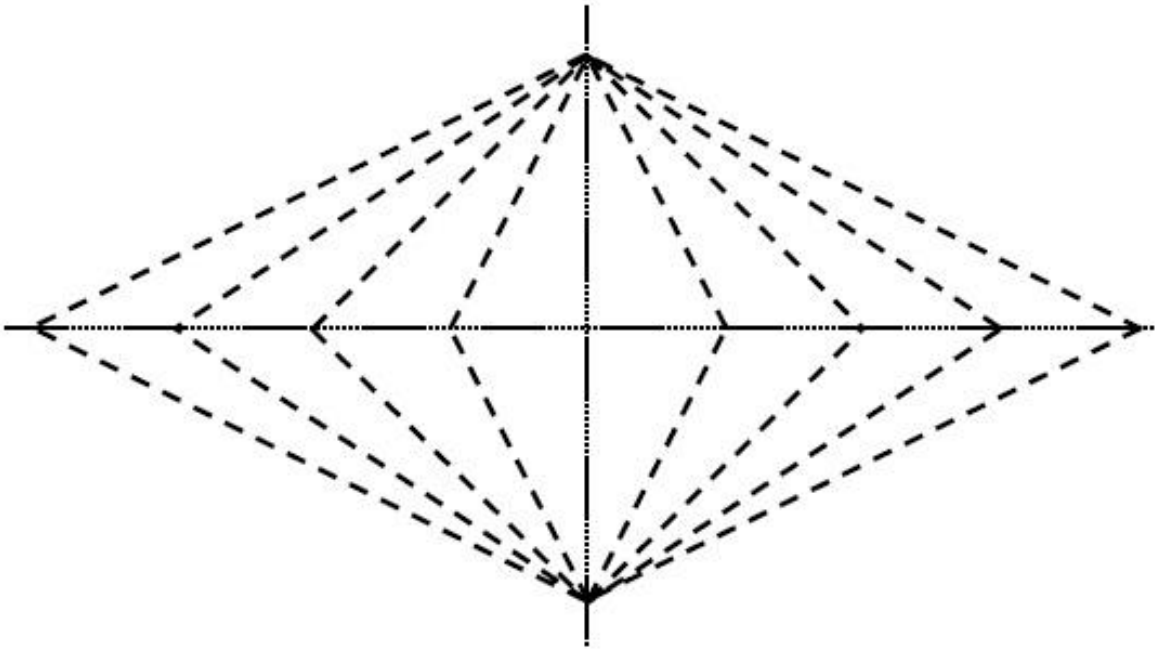

Dans la figure ci-dessous, repasse les côtés d'un losange en vert et ceux d'un carré en orange. /2

2

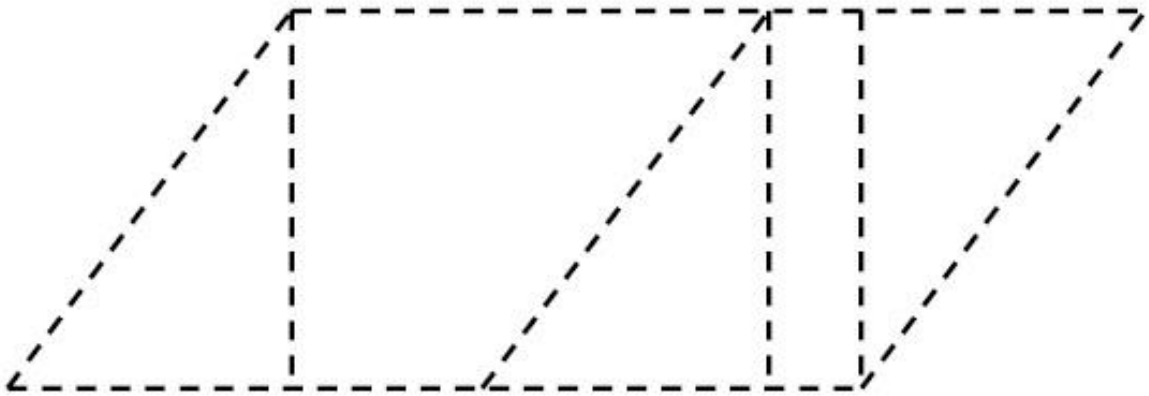

Dans la figure ci-dessous, repasse les côtés d'un losange en vert, ceux d'un triangle en jaune et ceux d'un rectangle en bleu. /3

3 Laquelle des droites est un axe de symétrie du rectangle ?

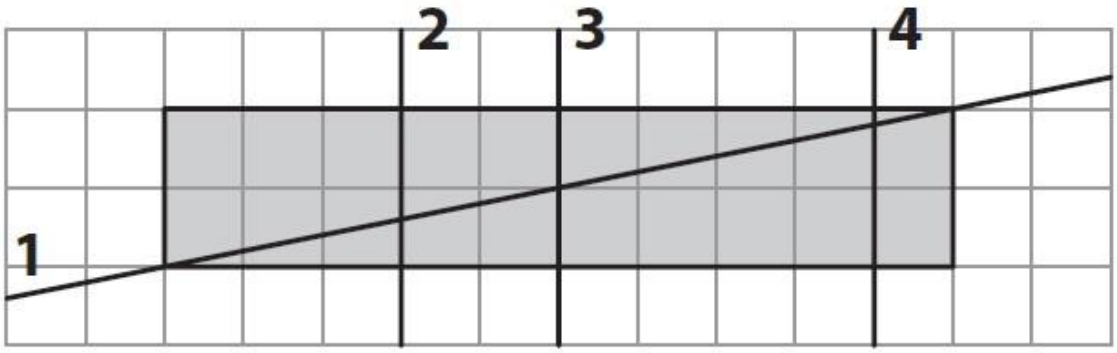

/2

4 Reproduis ce triangle et trace en rouge son seul axe de symétrie :

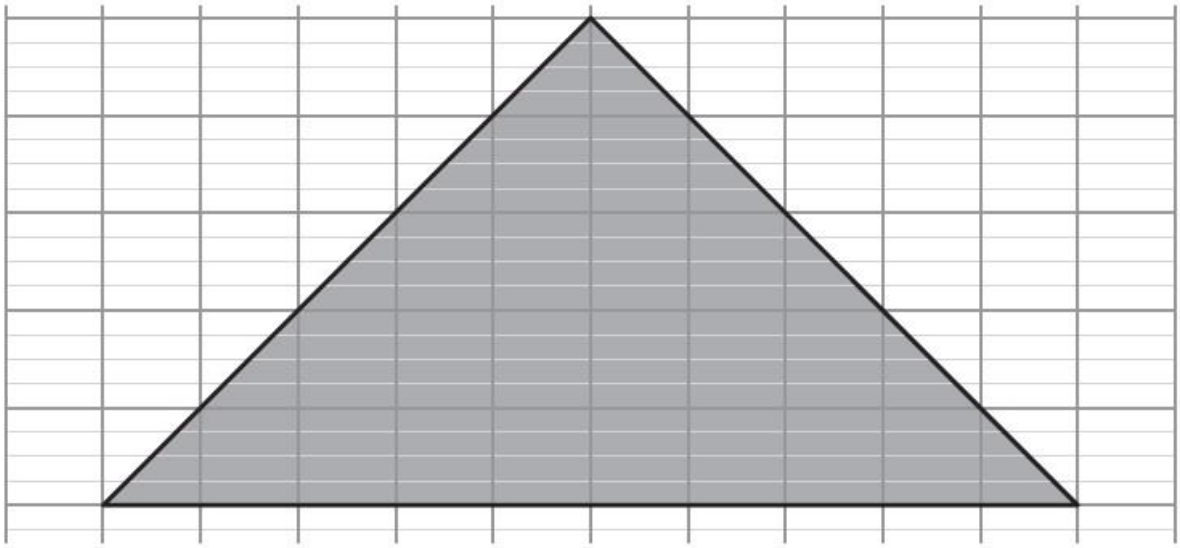

/3

5 Calcule le périmètre du rectangle ci-dessous :

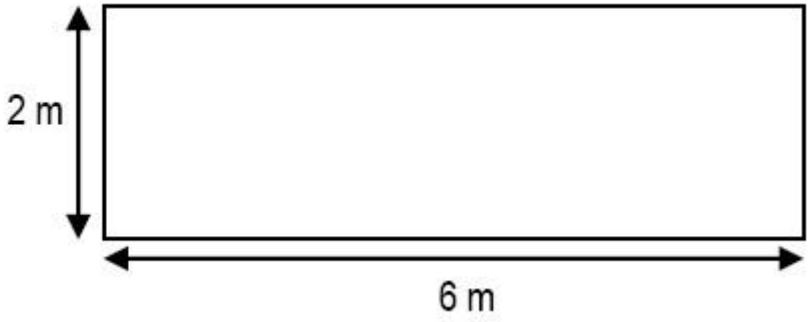

/2

6 Calcule le périmètre du carré :

/3

1) Construis un carré de côté 7,4 cm.

2) Calcule le périmètre de ce carré.

7

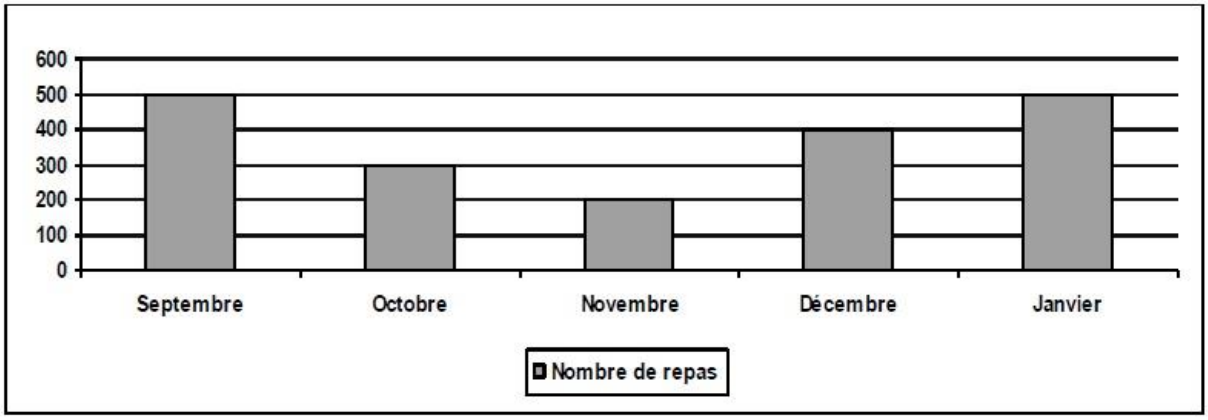

Résous le problème.

Ce graphique donne le nombre de repas servis à la cantine de l'école Albert Camus, du mois de septembre 2010 au mois de janvier 2011.

a) Au cours de quel mois a-t-on servi 300 repas ?

.....

b) Combien de repas ont été servis au mois de septembre ?

.....

c) Combien de repas ont été servis au mois de novembre ?

.....

d) Combien de repas en plus ont été servis au mois de septembre par rapport au mois de novembre ?

.....

e) Combien de repas ont été servis au total, de septembre à janvier ?

.....